وزارة التعليم
Ministry of Education

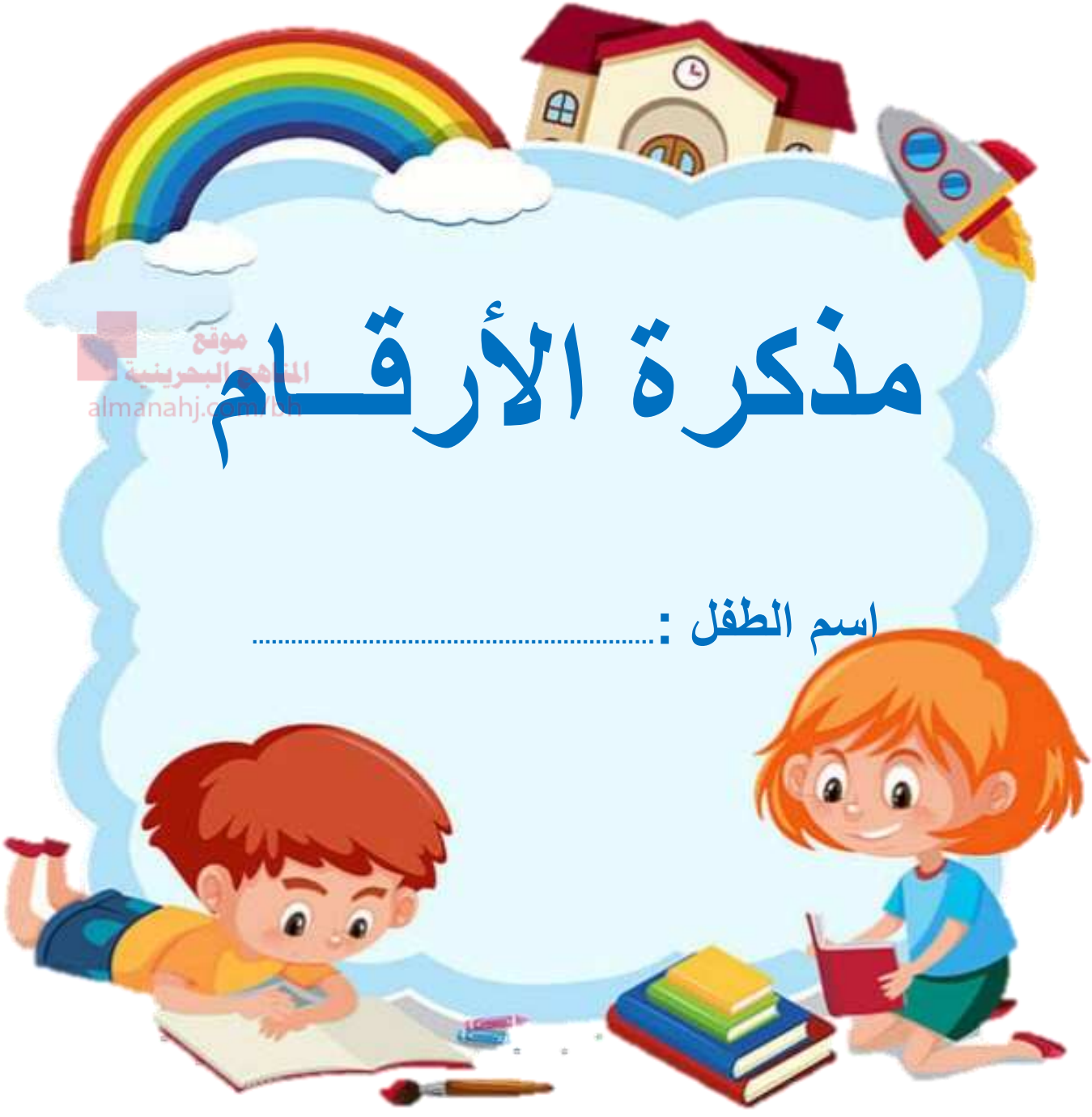

# مذكرة الأرقـــام

موقع المناهج البحرينية
almanahj.com/bh

اسم الطفل : .....

إعداد المعلمة
ميعـاد الشـريف

رقم ١

١

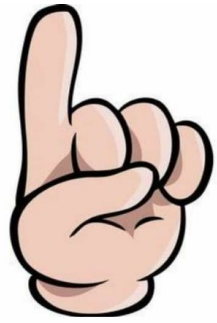

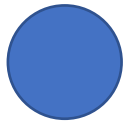

| | | |
|---|---|---|
| ١ | ١ | ١ |
| ١ | ١ | ١ |
| | | |
| | | |

موقع المناهج البحرينية
almanahj.com/bh

أضع دائرة حول المجموعة التي تحتوي على الرقم ١ :

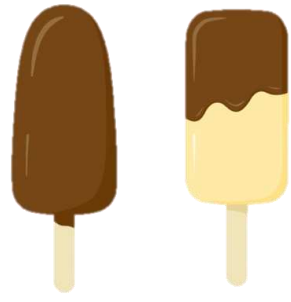

رقم ٢

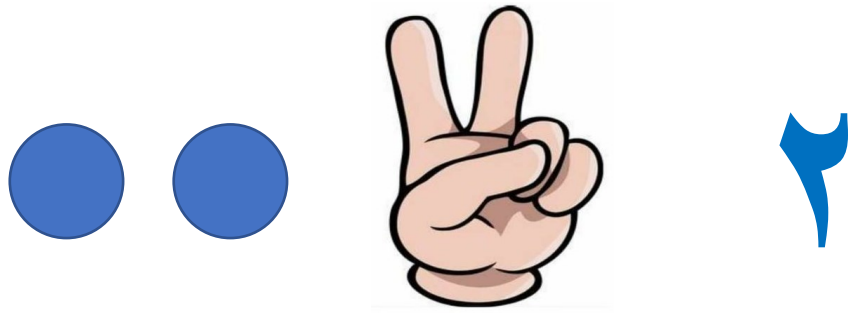

| | | |
|---|---|---|
| ٢ | ٢ | ٢ |
| ٢ | ٢ | ٢ |
| | | |
| | | |

موقع المناهج البحرينية
almanahj.com/bh

أضع دائرة حول المجموعة التي تحتوي على الرقم ٢ :

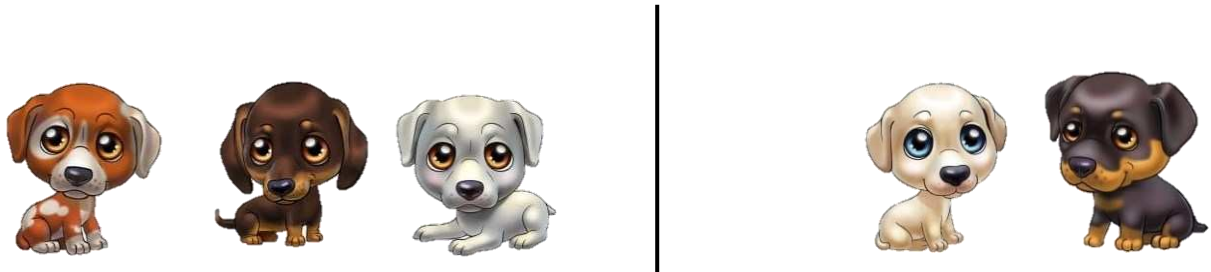

رقم ٣

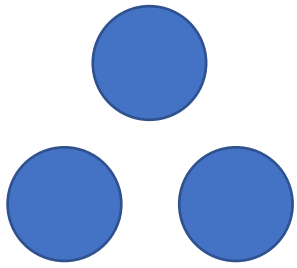

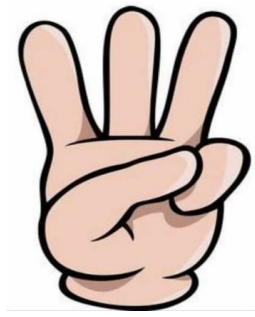

# ٣

| | | |
|---|---|---|
| ٣ | ٣ | ٣ |
| ٣ | ٣ | ٣ |
| | | |
| | | |

موقع المناهج البحرينية
almanahj.com/bh

أضع دائرة حول المجموعة التي تحتوي على الرقم ٣ :

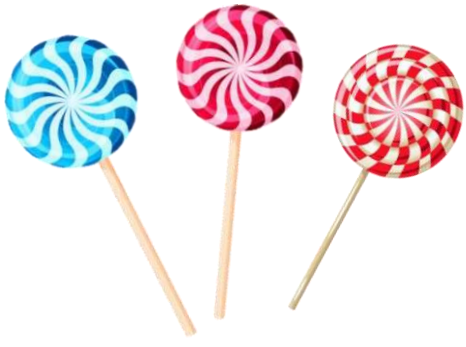

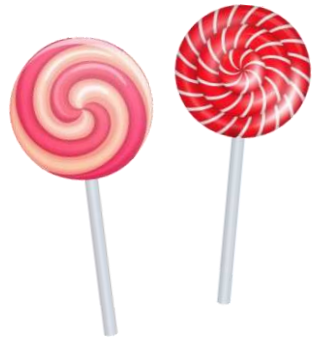

رقم ٤

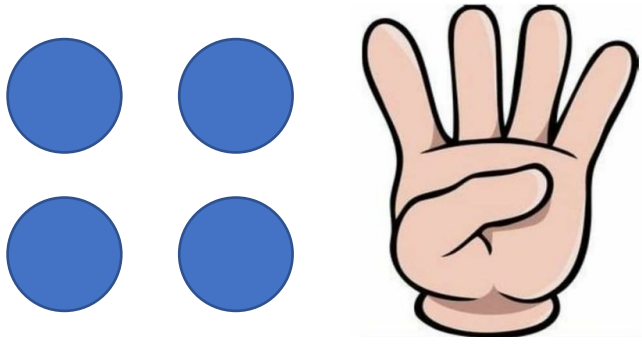

٤

| | | |
|---|---|---|
| ٤ | ٤ | ٤ |
| ٤ | ٤ | ٤ |
| | | |
| | | |

موقع المناهج البحرينية
almanahj.com/bh

أضع دائرة حول المجموعة التي تحتوي على الرقم ٤ :

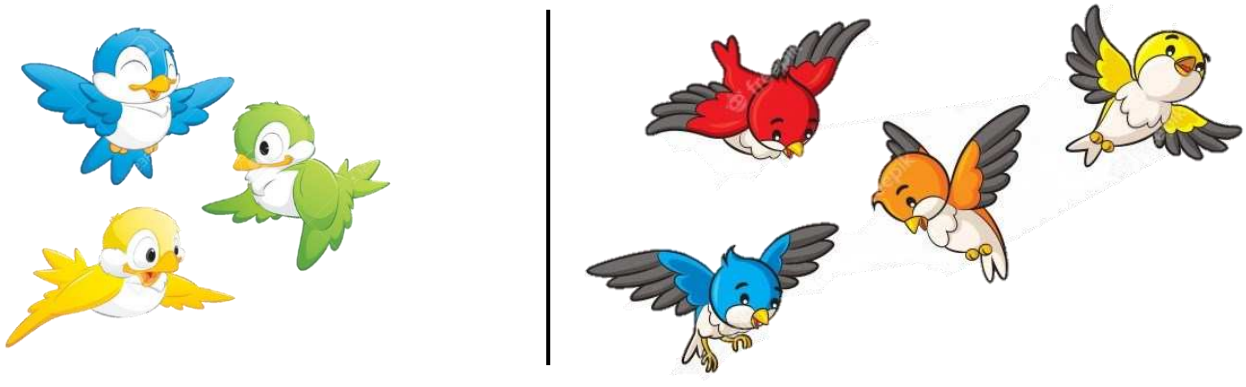

رقم ٥

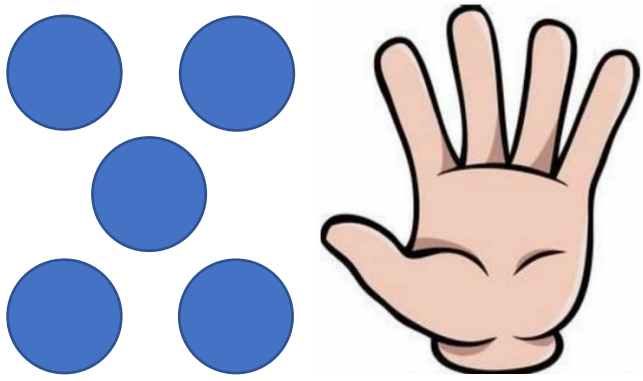

٥

| | | |
|---|---|---|
| ٥ | ٥ | ٥ |
| | | |
| | | |
| | | |

موقع المناهج البحرينية
almanahj.com/bh

أضع دائرة حول المجموعة التي تحتوي على الرقم ٥ :

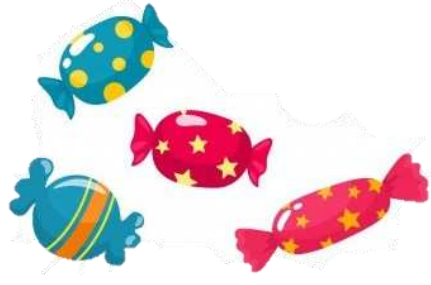

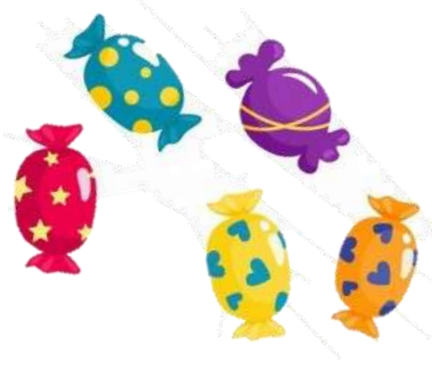

رقم ٦

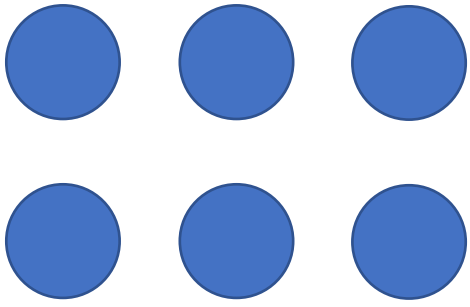

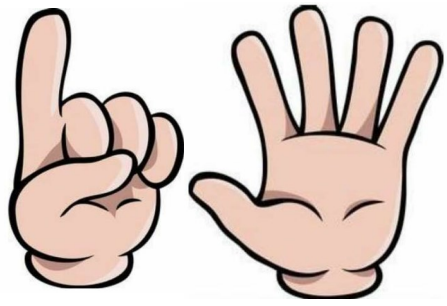

٦

| | | |
|---|---|---|
| ٦ | ٦ | ٦ |
| ٦ | ٦ | ٦ |
| | | |
| | | |

موقع المناهج البحرينية
almanahj.com/bh

أضع دائرة حول المجموعة التي تحتوي على الرقم ٦ :

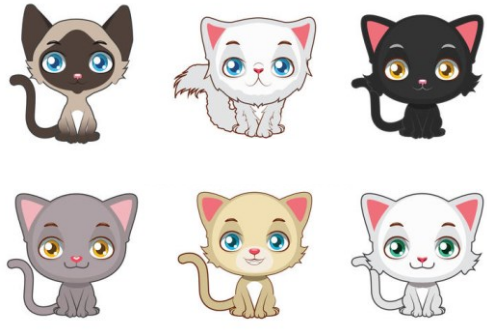

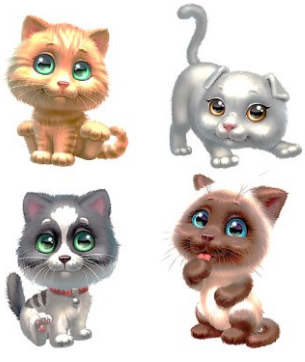

رقم ٧

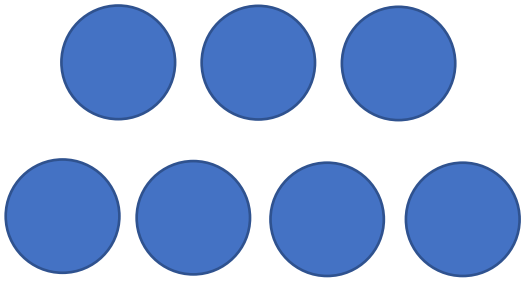

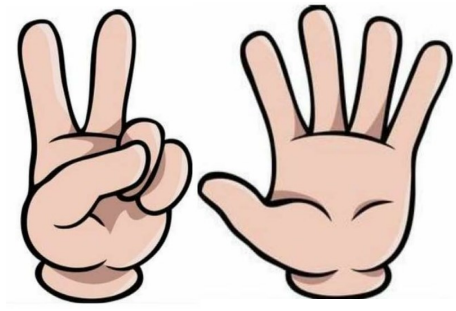

٧

| | | |
|---|---|---|
| ٧ | ٧ | ٧ |
| ٧ | ٧ | ٧ |
| | | |
| | | |

موقع المناهج البحرينية
almanahj.com/bh

أضع دائرة حول المجموعة التي تحتوي على الرقم ٧ :

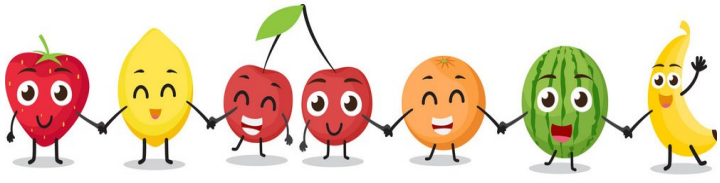

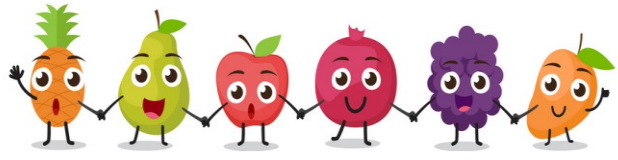

رقم ٨

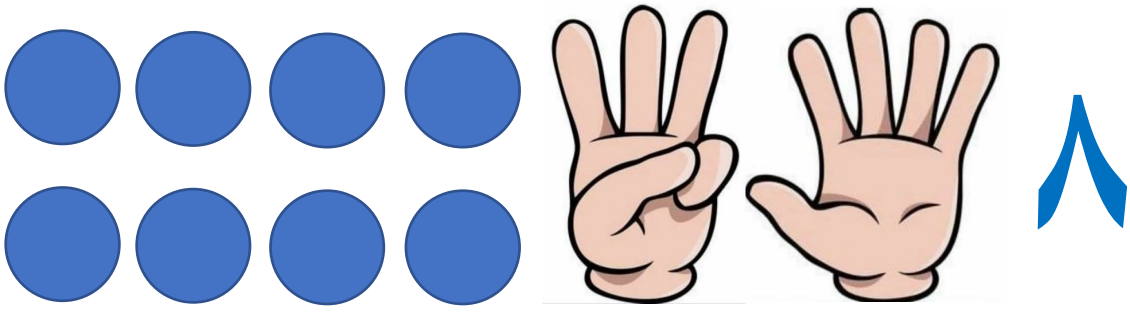

| | | |
|---|---|---|
| ٨ | ٨ | ٨ |
| ٨ | ٨ | ٨ |
| | | |
| | | |

موقع المناهج البحرينية
almanahj.com/bh

أضع دائرة حول المجموعة التي تحتوي على الرقم ٨ :

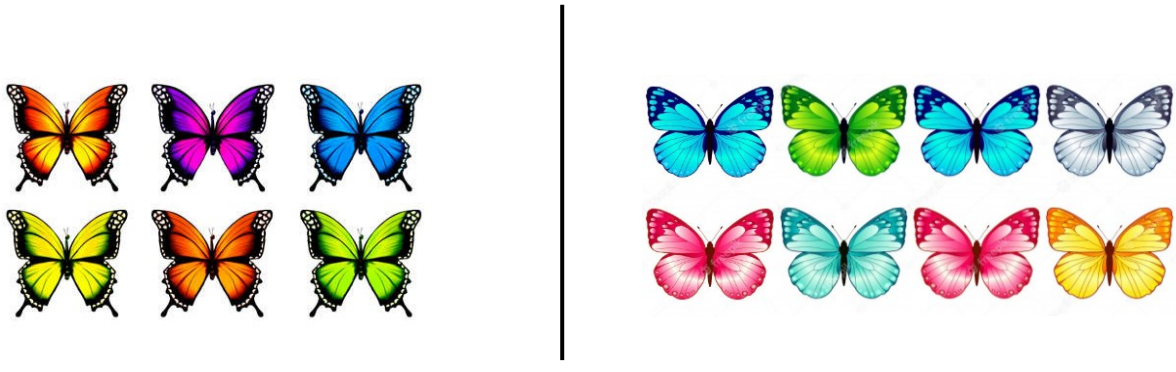

رقم ٩

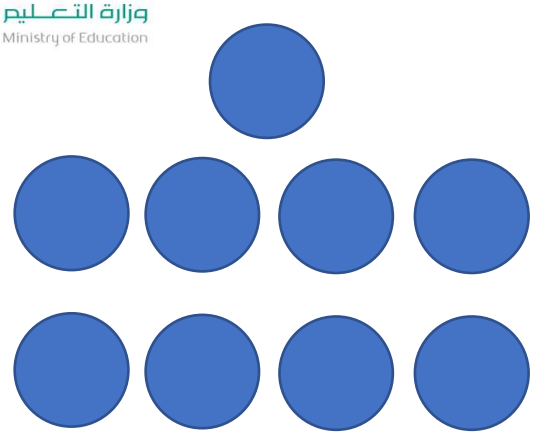

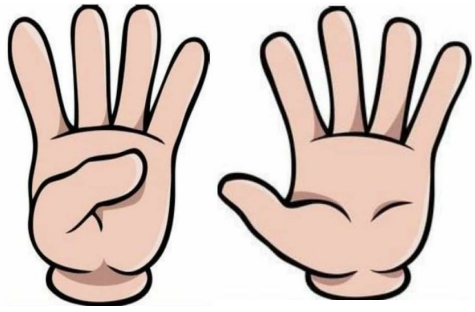

٩

| | | |
|---|---|---|
| ٩ | ٩ | ٩ |
| ٩ | ٩ | ٩ |
| | | |
| | | |

موقع المناهج البحرينية
almanahj.com/bh

أضع دائرة حول المجموعة التي تحتوي على الرقم ٩ :

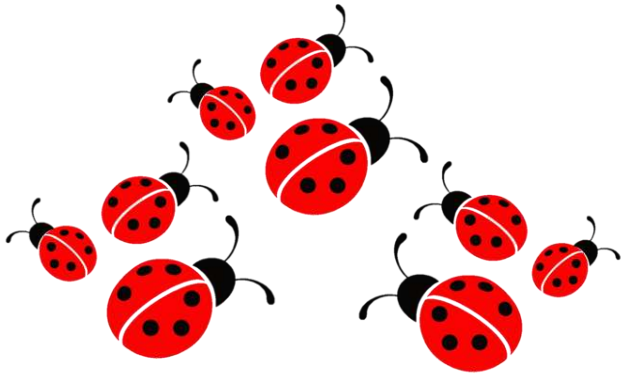

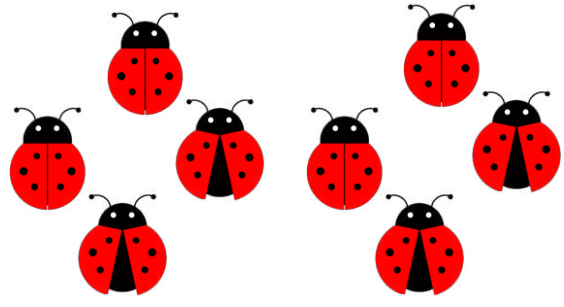

رقم ١٠

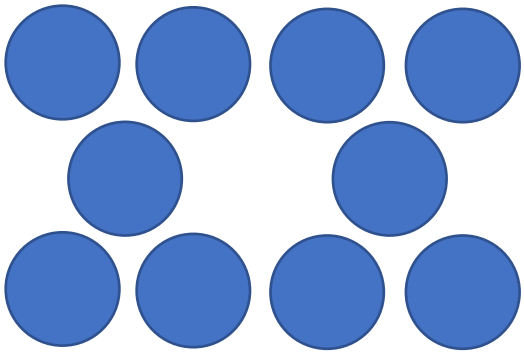

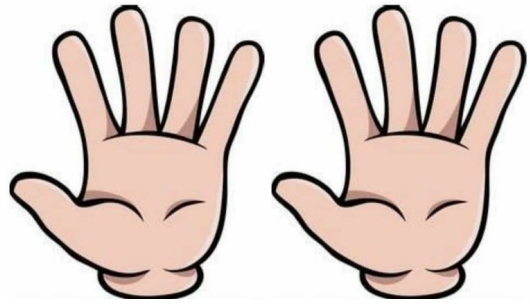

١٠

| | | |
|---|---|---|
| ١٠ | ١٠ | ١٠ |
| ١٠ | ١٠ | ١٠ |
| | | |
| | | |

موقع المناهج البحرينية
almanahj.com/bh

أضع دائرة حول المجموعة التي تحتوي على الرقم ١٠ :

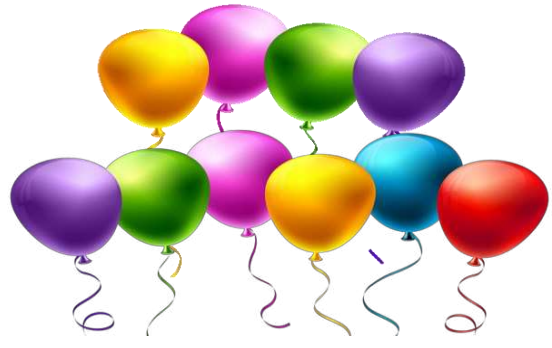

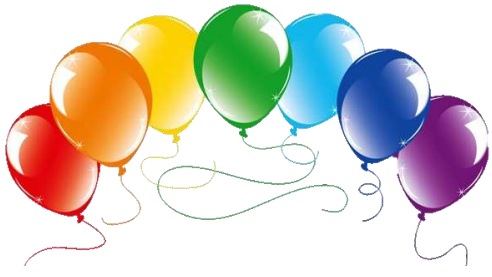

رقم ١١

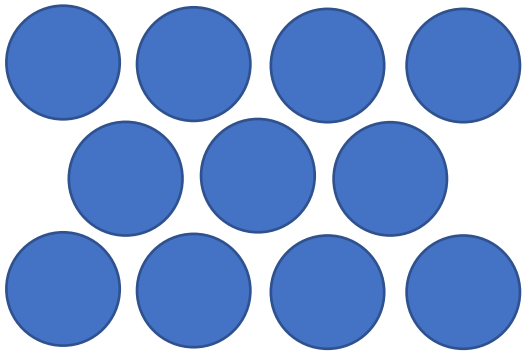

# ١١

| | | |
|---|---|---|
| ١١ | ١١ | ١١ |
| ١١ | ١١ | ١١ |
| | | |
| | | |

موقع المناهج البحرينية
almanahj.com/bh

أضع دائرة حول المجموعة التي تحتوي على الرقم ١١ :

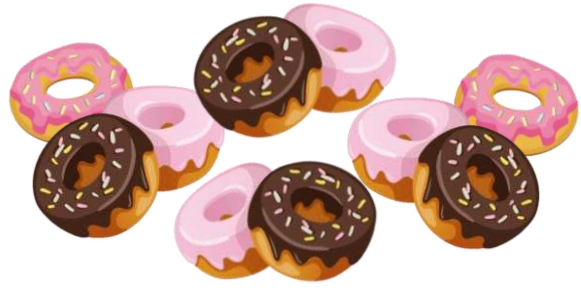

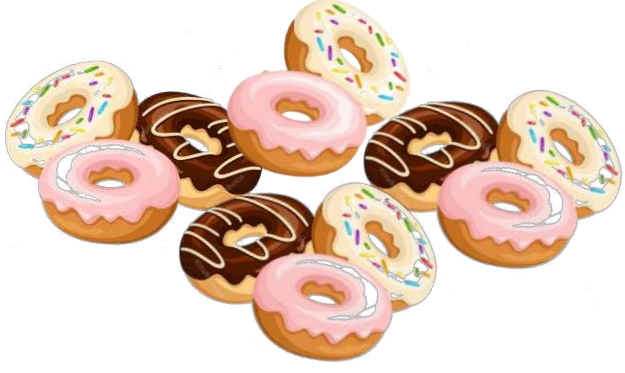

رقم ١٢

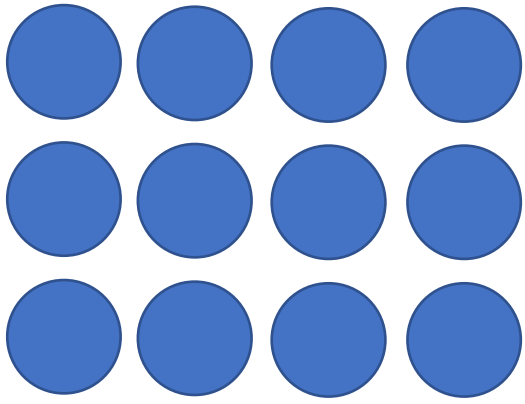

# ١٢

| | | |
|---|---|---|
| ١٢ | ١٢ | ١٢ |
| ١٢ | ١٢ | ١٢ |
| | | |
| | | |

موقع المناهج البحرينية
almanahj.com/bh

أضع دائرة حول المجموعة التي تحتوي على الرقم ١٢ :

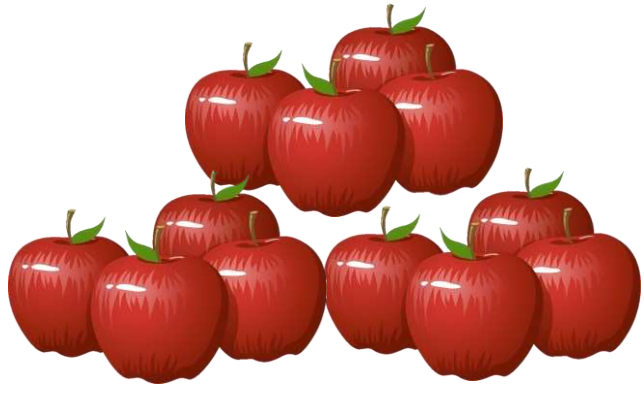

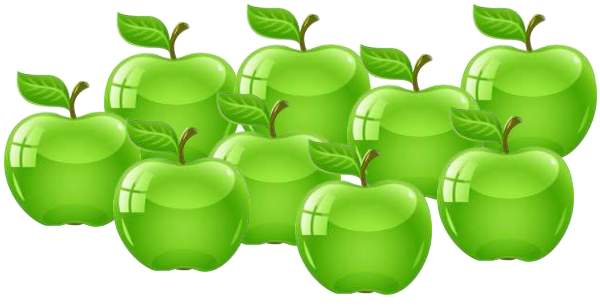

رقم ١٣

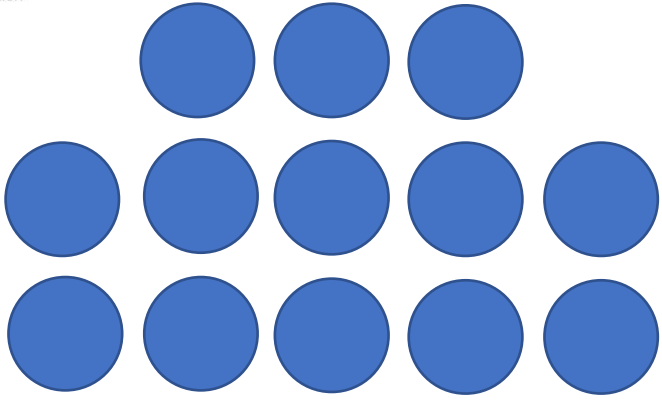

# ١٣

| | | |
|---|---|---|
| ١٣ | ١٣ | ١٣ |
| ١٣ | ١٣ | ١٣ |
| | | |
| | | |

موقع المناهج البحرينية
almanahj.com/bh

أضع دائرة حول المجموعة التي تحتوي على الرقم ١٣ :

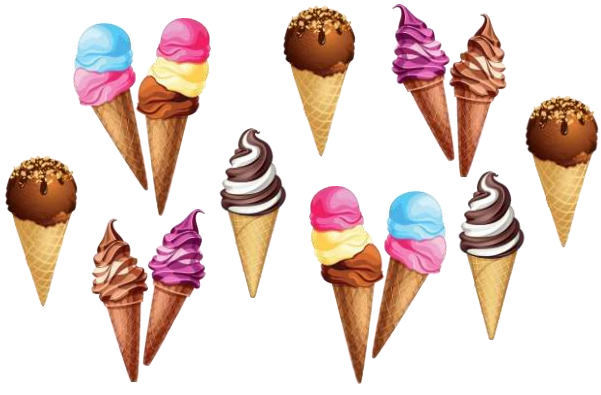

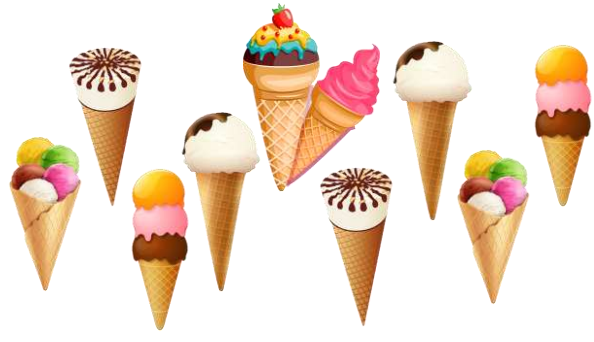

رقم ١٤

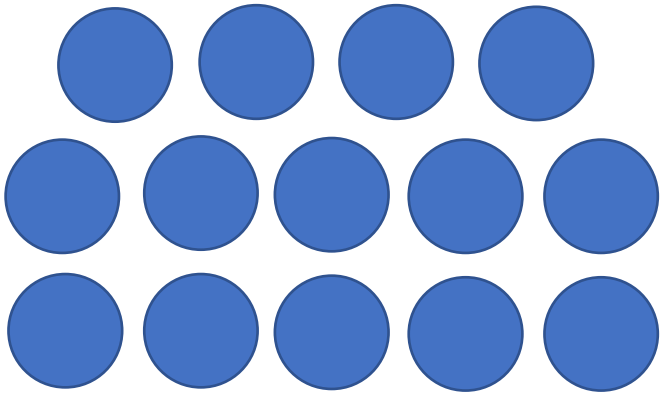

# ١٤

| | | |
|---|---|---|
| ١٤ | ١٤ | ١٤ |
| ١٤ | ١٤ | ١٤ |
| | | |
| | | |

موقع المناهج البحرينية
almanahj.com/bh

أضع دائرة حول المجموعة التي تحتوي على الرقم ١٤ :

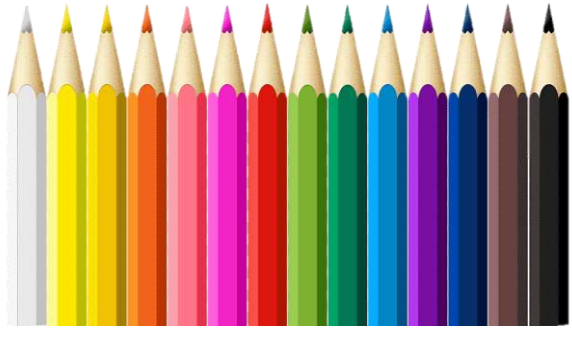

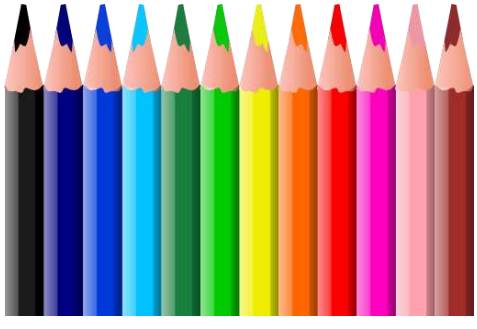

رقم ١٥

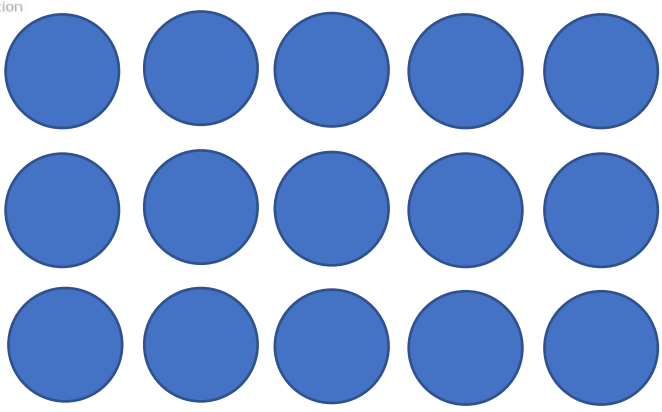

# ١٥

| | | |
|---|---|---|
| ١٥ | ١٥ | ١٥ |
| ١٥ | ١٥ | ١٥ |
| | | |
| | | |

موقع المناهج البحرينية
almanahj.com/bh

أضع دائرة حول المجموعة التي تحتوي على الرقم ١٥ :

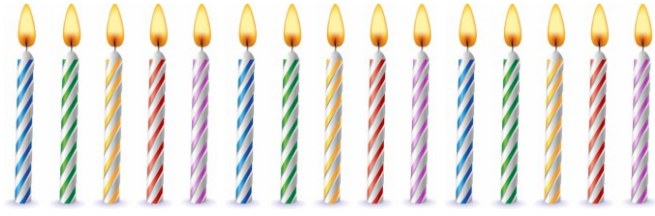

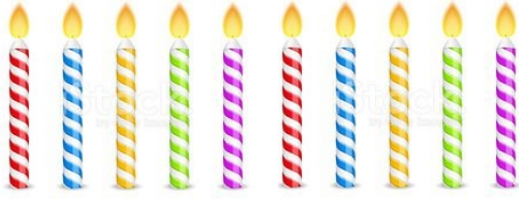

رقم ١٦

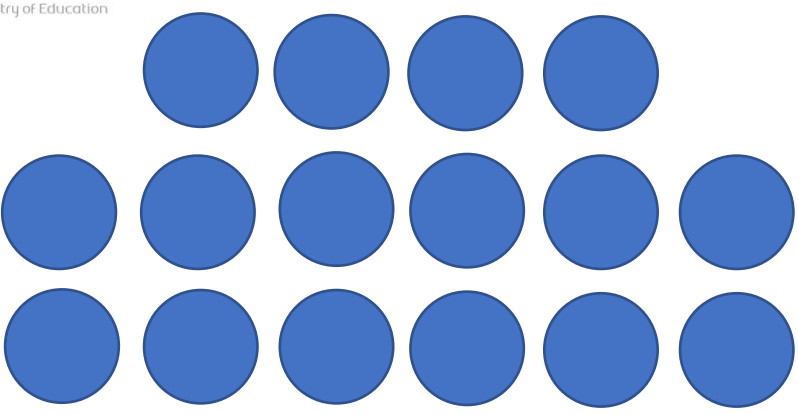

# ١٦

| | | |
|---|---|---|
| ١٦ | ١٦ | ١٦ |
| ١٦ | ١٦ | ١٦ |
| | | |
| | | |

موقع المناهج البحرينية
almanahj.com/bh

أضع دائرة حول المجموعة التي تحتوي على الرقم ١٦ :

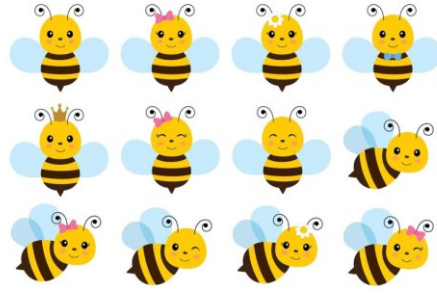

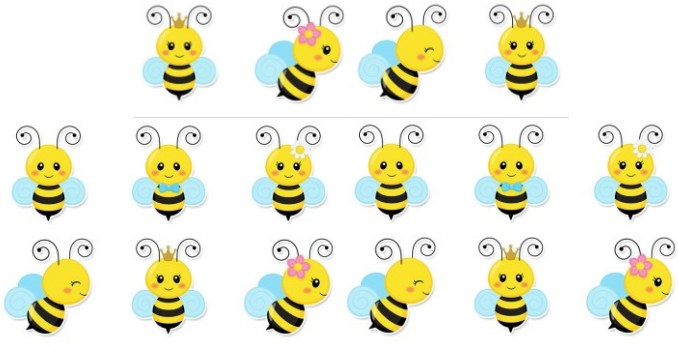

رقم ١٧

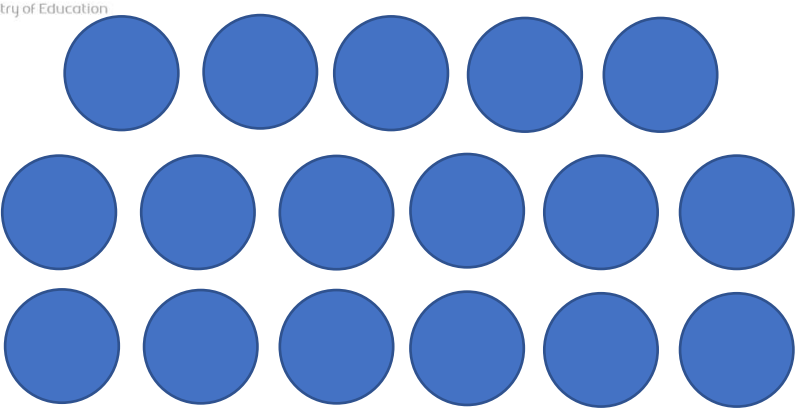

# ١٧

| | | |
|---|---|---|
| ١٧ | ١٧ | ١٧ |
| ١٧ | ١٧ | ١٧ |
| | | |
| | | |

موقع المناهج البحرينية
almanahj.com/bh

أضع دائرة حول المجموعة التي تحتوي على الرقم ١٧ :

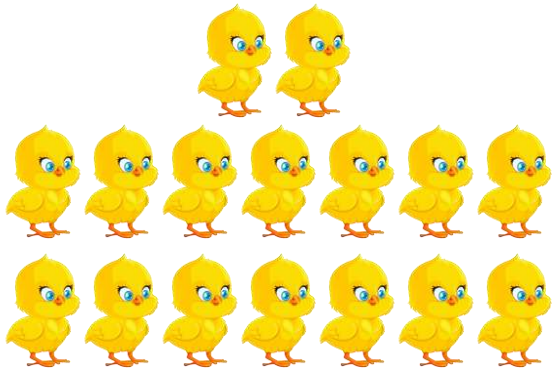

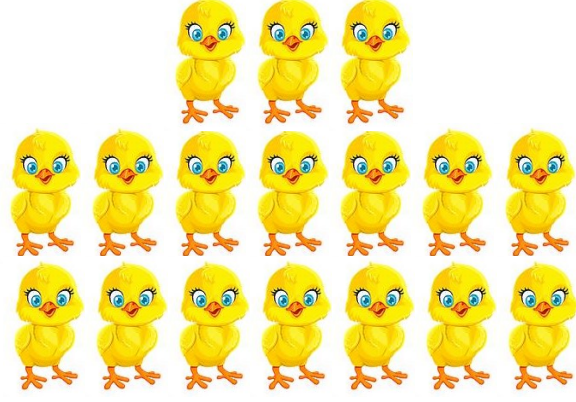

رقم ١٨

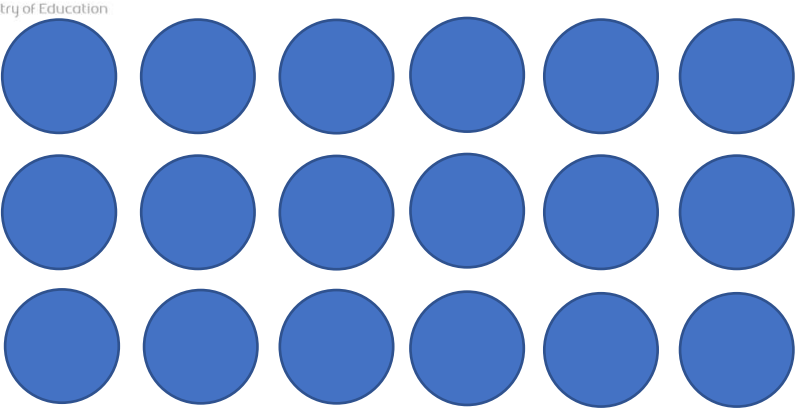

# ١٨

| | | |
|---|---|---|
| ١٨ | ١٨ | ١٨ |
| ١٨ | ١٨ | ١٨ |
| | | |
| | | |

موقع المناهج البحرينية
almanahj.com/bh

أضع دائرة حول المجموعة التي تحتوي على الرقم ١٨ :

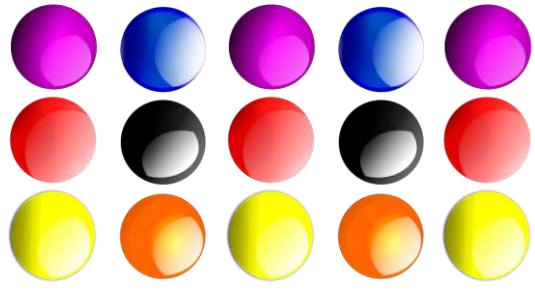

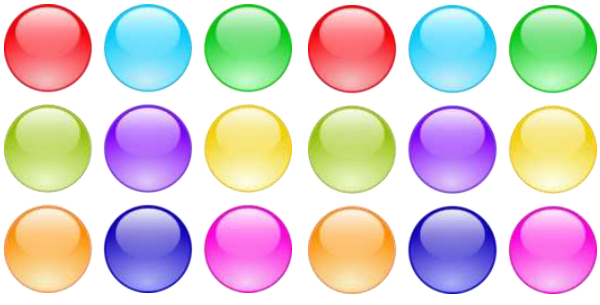

رقم ١٩

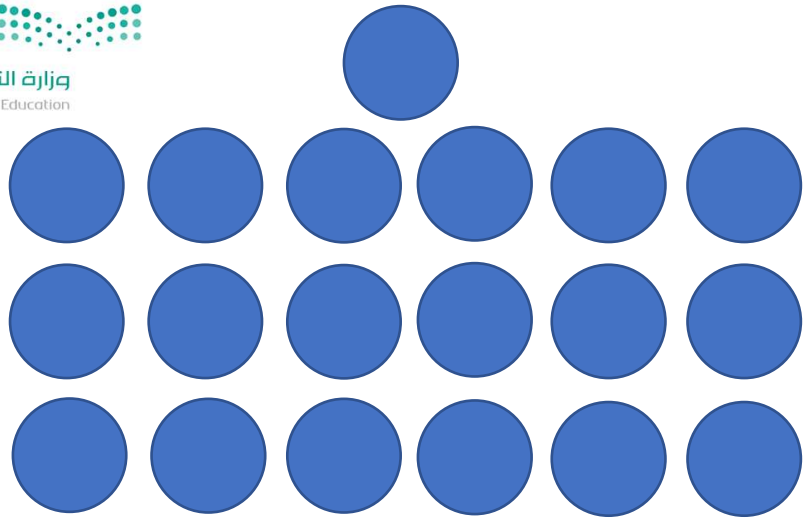

# ١٩

| | | |
|---|---|---|
| ١٩ | ١٩ | ١٩ |
| ١٩ | ١٩ | ١٩ |
| | | |
| | | |

موقع المناهج البحرينية
almanahj.com/bh

أضع دائرة حول المجموعة التي تحتوي على الرقم ١٩ :

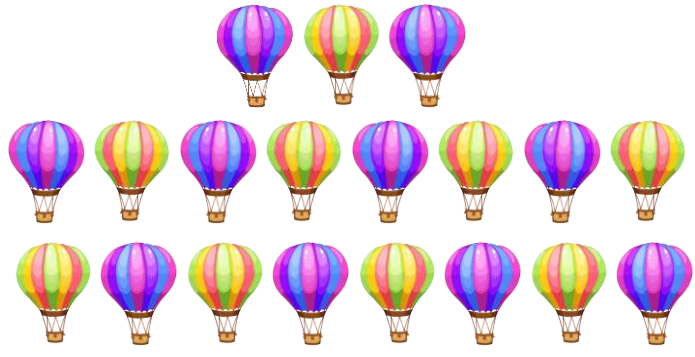

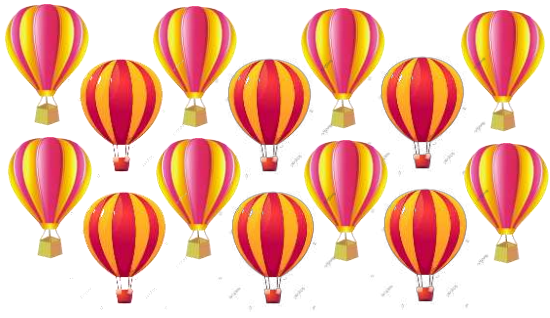

رقم ٢٠

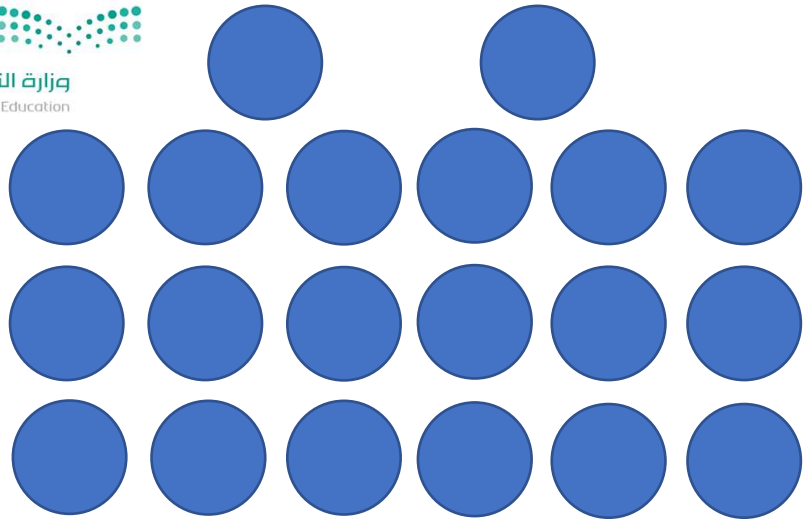

# ٢٠

| | | |
|---|---|---|
| ٢٠ | ٢٠ | ٢٠ |
| ٢٠ | ٢٠ | ٢٠ |
| | | |
| | | |

موقع المناهج البحرينية
almanahj.com/bh

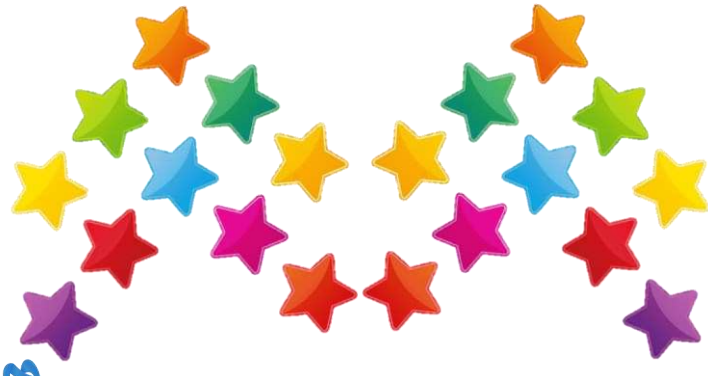

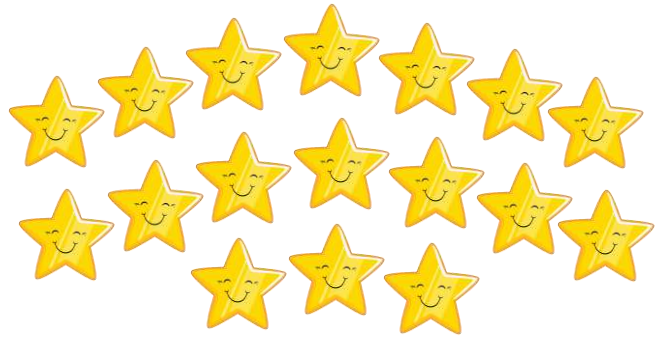

أضع دائرة حول المجموعة التي تحتوي على الرقم ٢٠ :

# الألوان

موقع
المناهج البحرينية
almanahj.com/bh

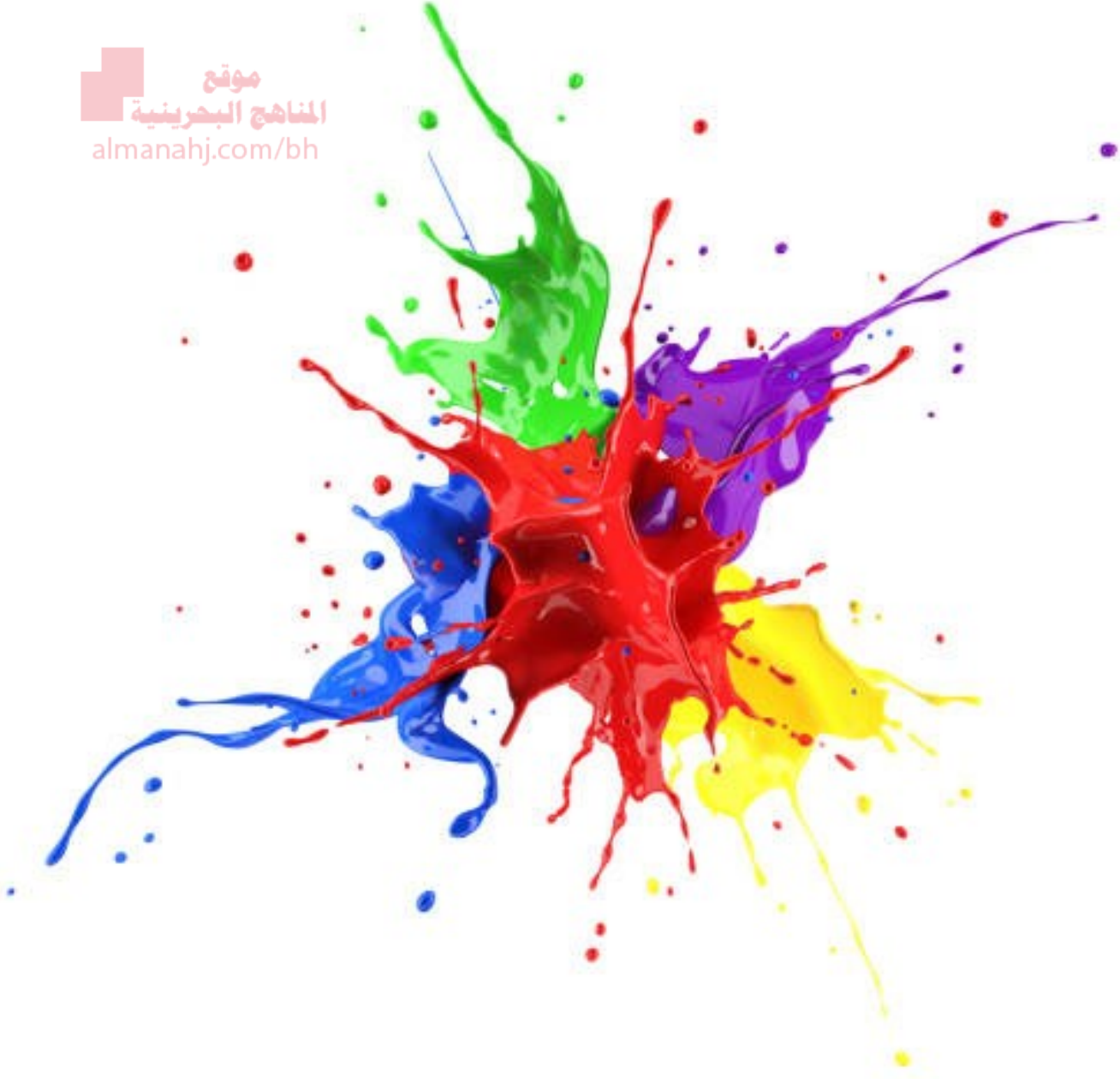

# الألوان

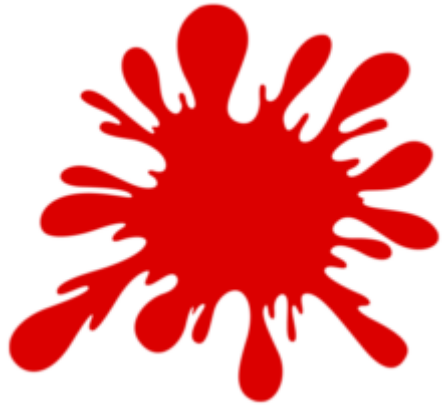

أحمر

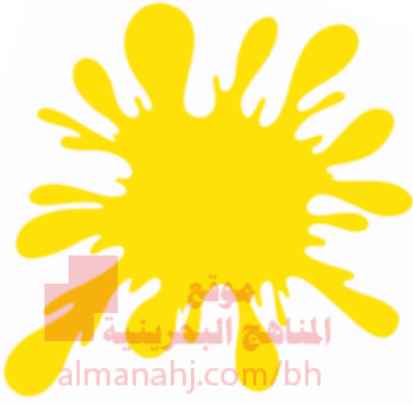

موقع المناهج البحرينية
almanahj.com/bh

أصفر

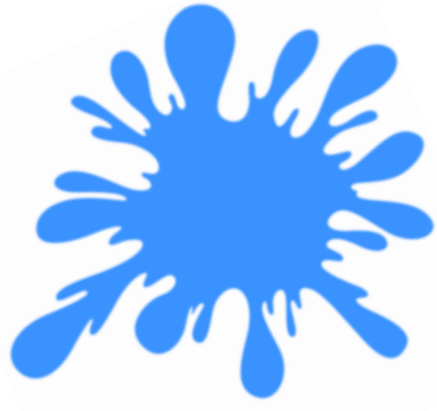

أزرق

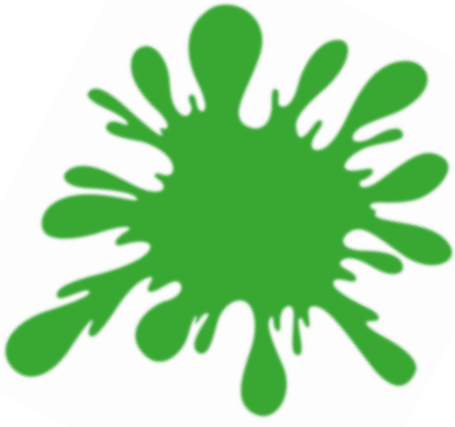

أخضر

# الألوان

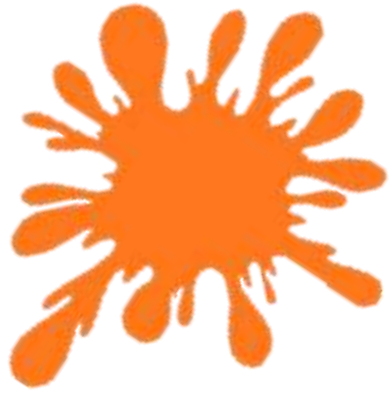

برتقالي

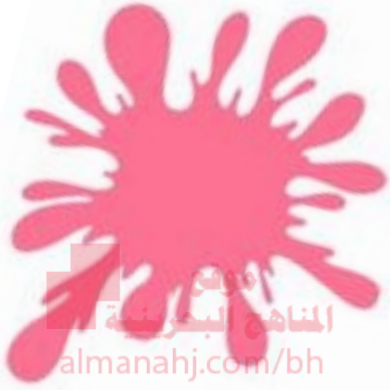

وردي

موقع المناهج البحرينية
almanahj.com/bh

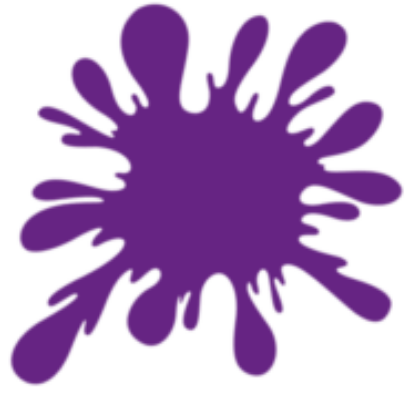

بنفسجي

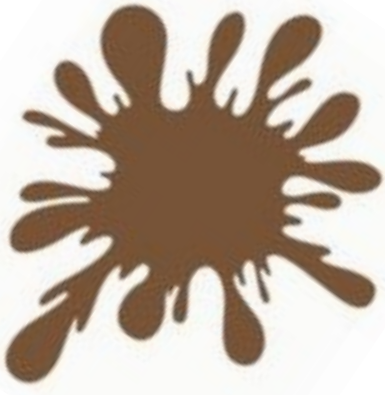

بني

# الألوان

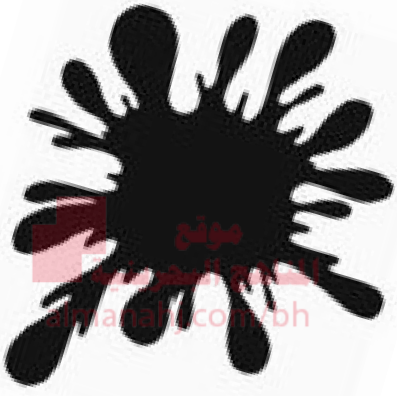

أسود

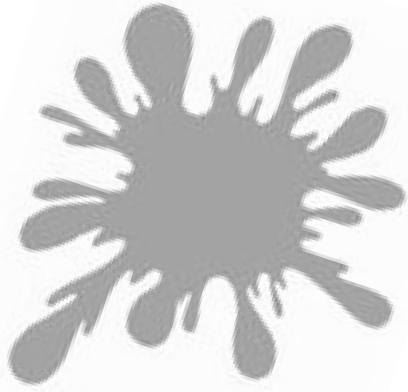

رمادي

موقع المناهج السعودية
almanahj.com/sa

# الأشكال

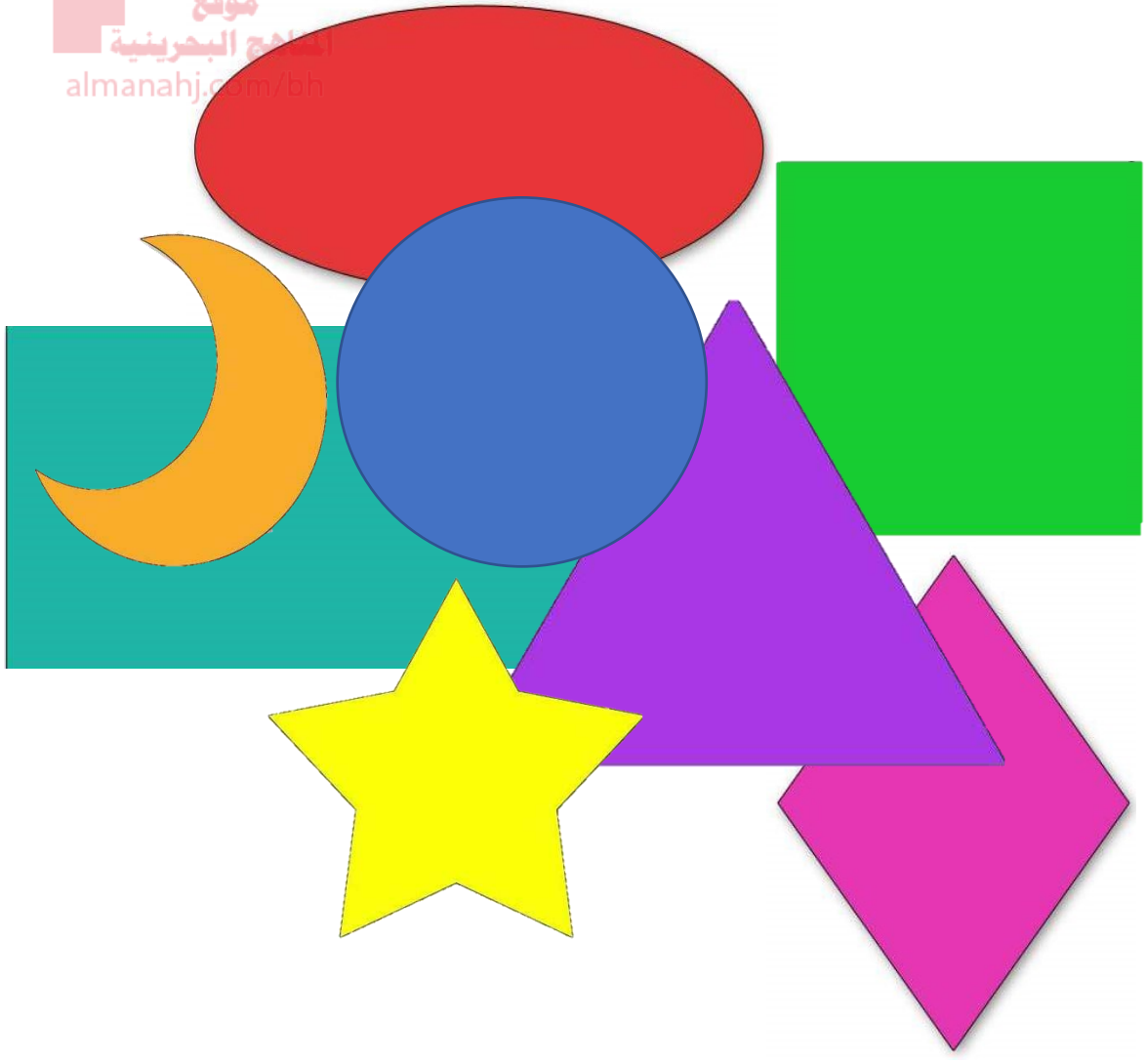

موقع المناهج البحرينية
almanahj.com/bh

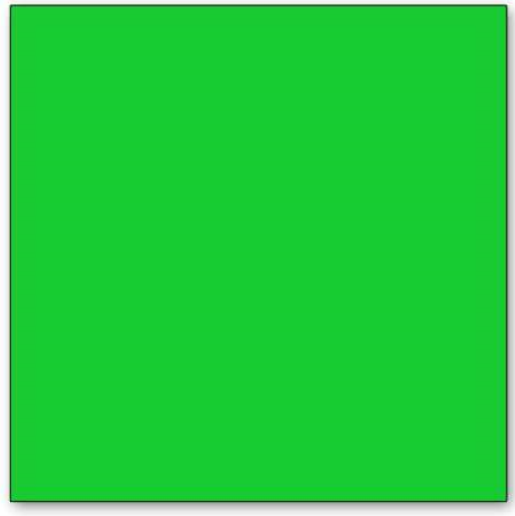

مربع

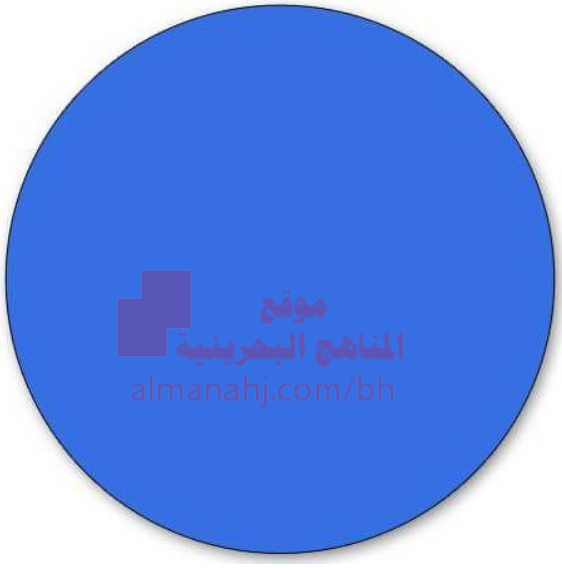

دائرة

موقع المناهج البحرينية
almanahj.com/bh

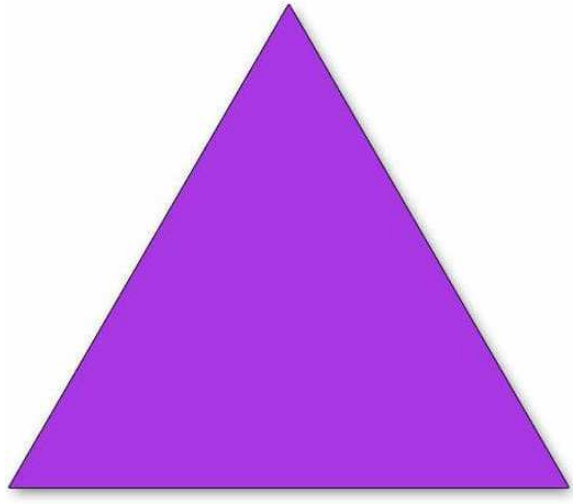

مثلث

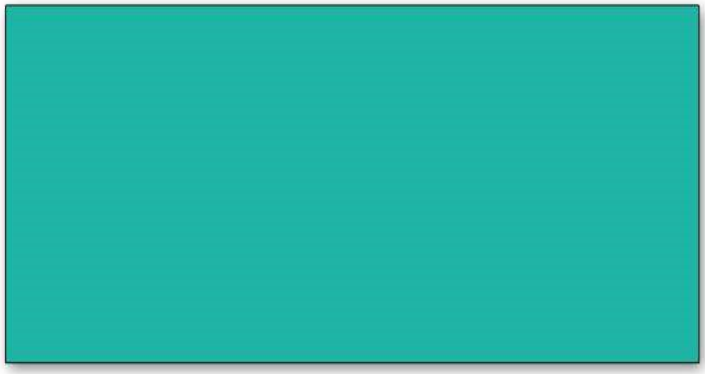

مستطيل

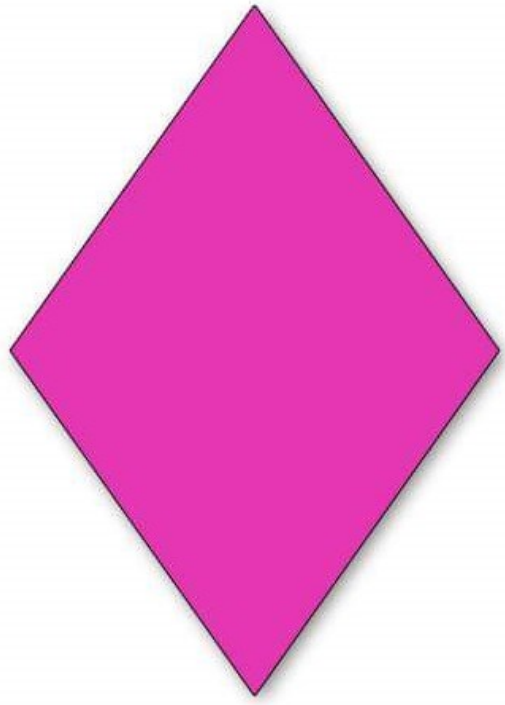

معين

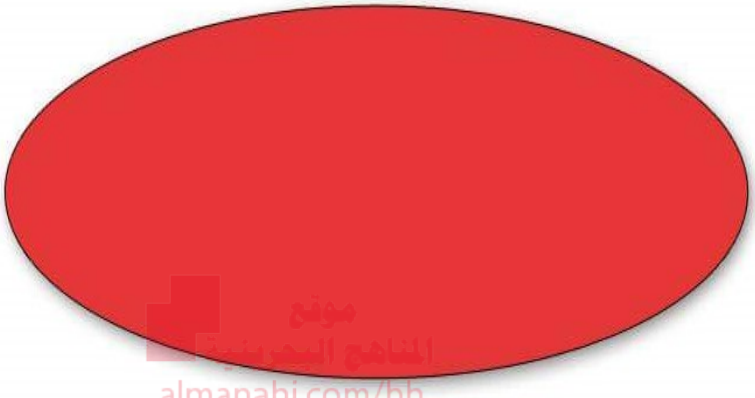

بيضوي

موقع المناهج البحرينية
almanahj.com/bh

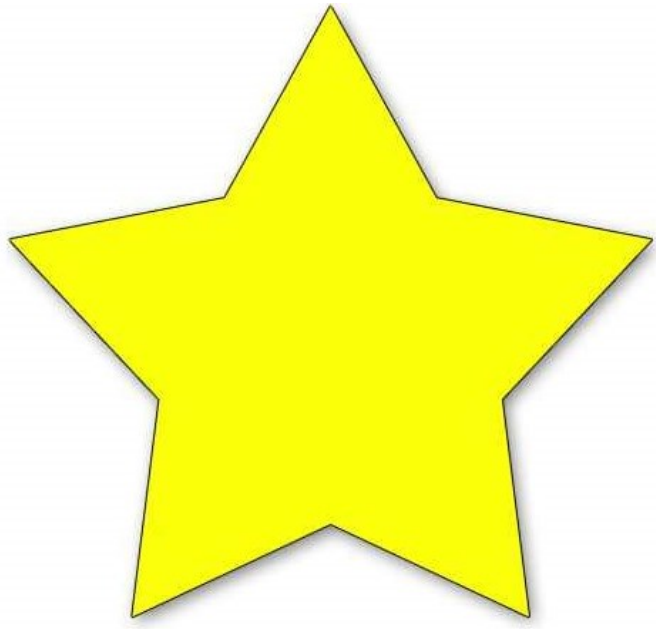

نجمة

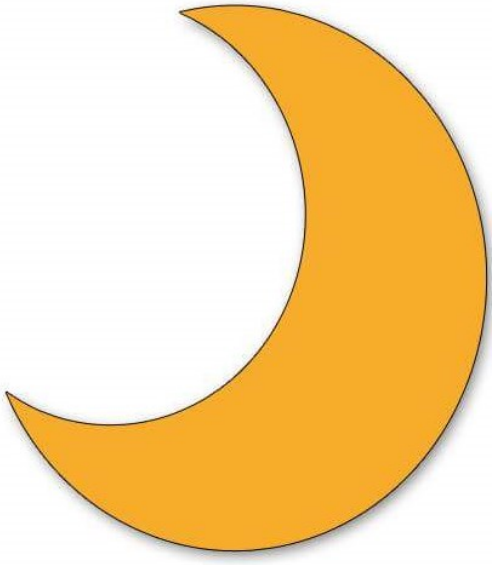

هلال

# تتبع الشكل..

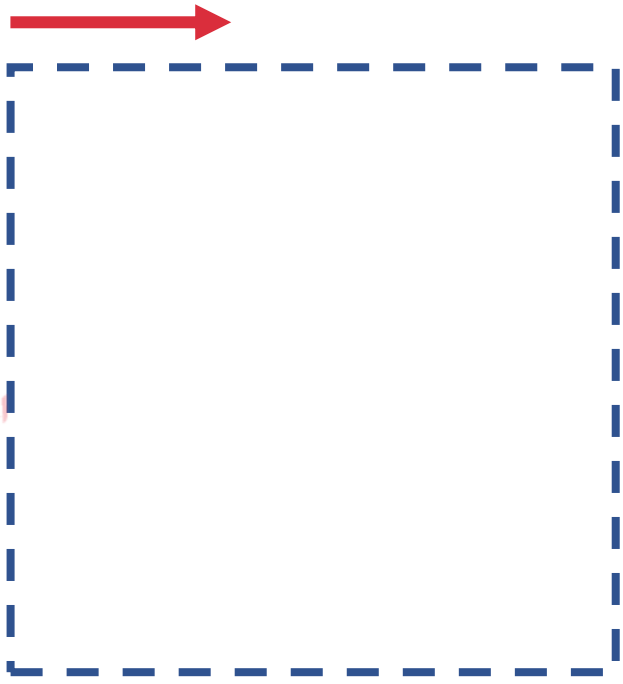

موقع المناهج البحرينية
almanahj.com/bh

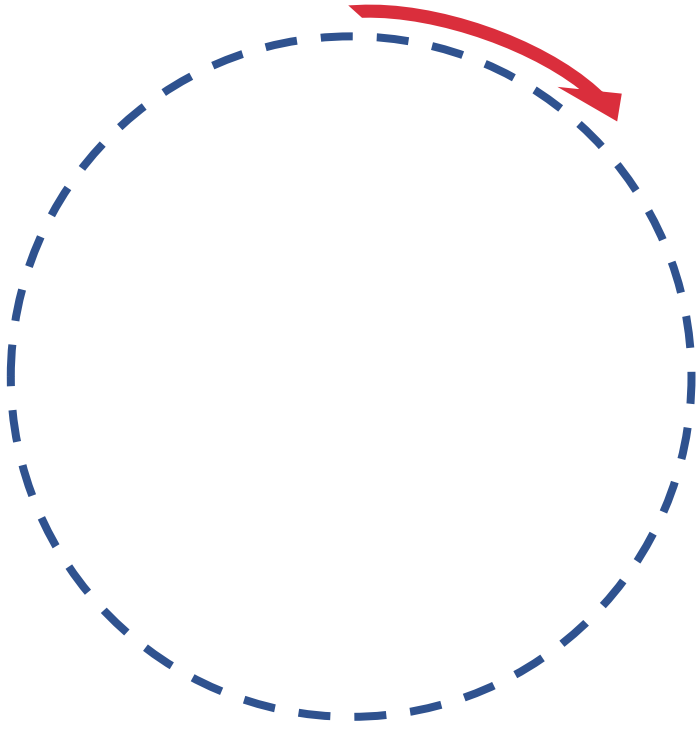

# تتبع الشكل..

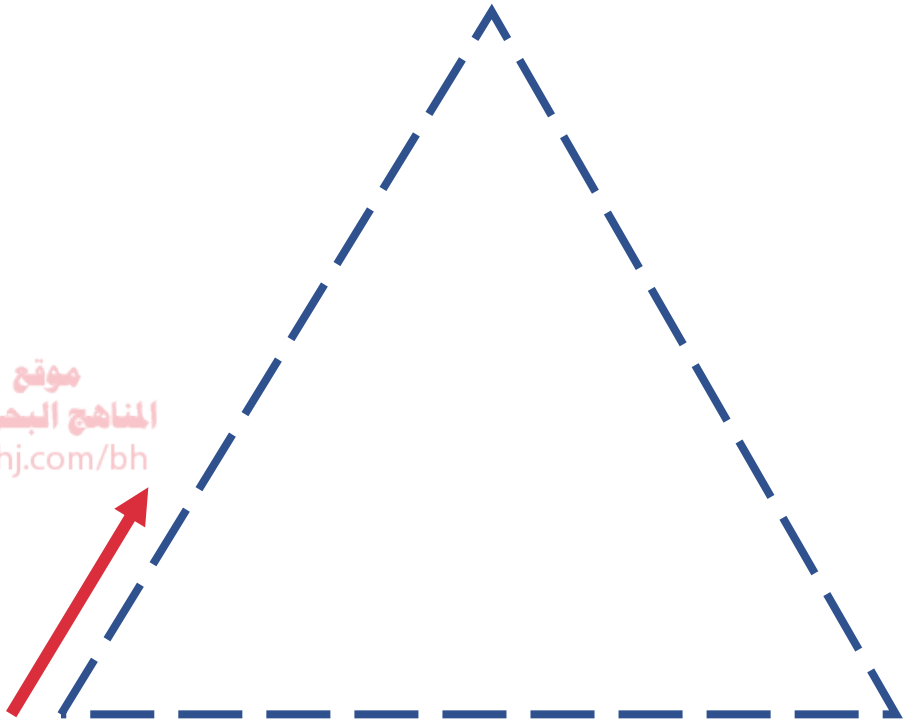

موقع المناهج البحرينية
almanahj.com/bh

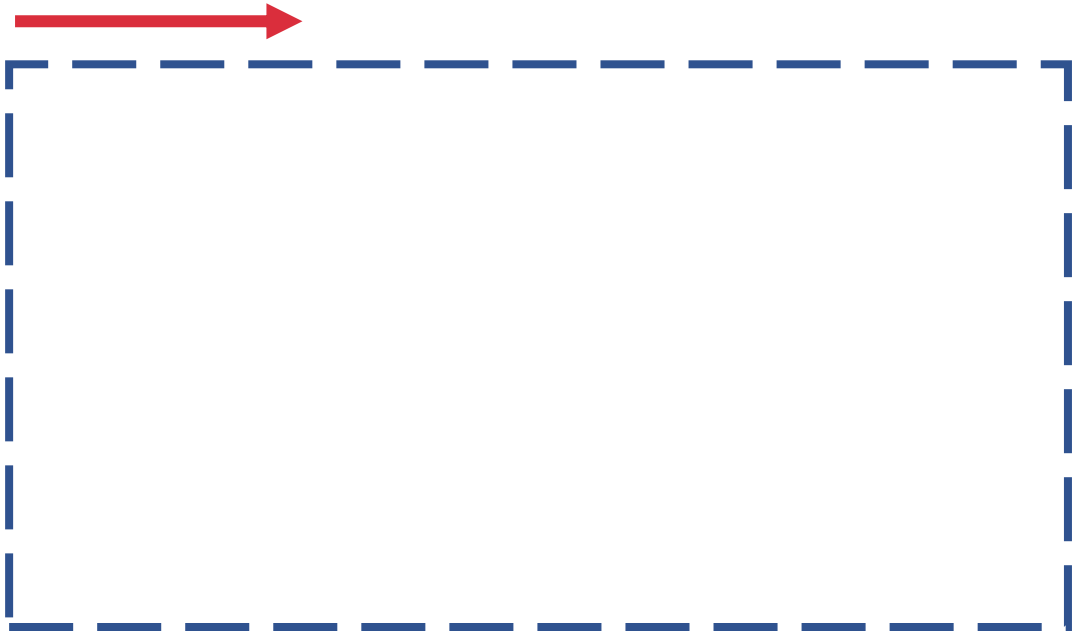

# تتبع الشكل..

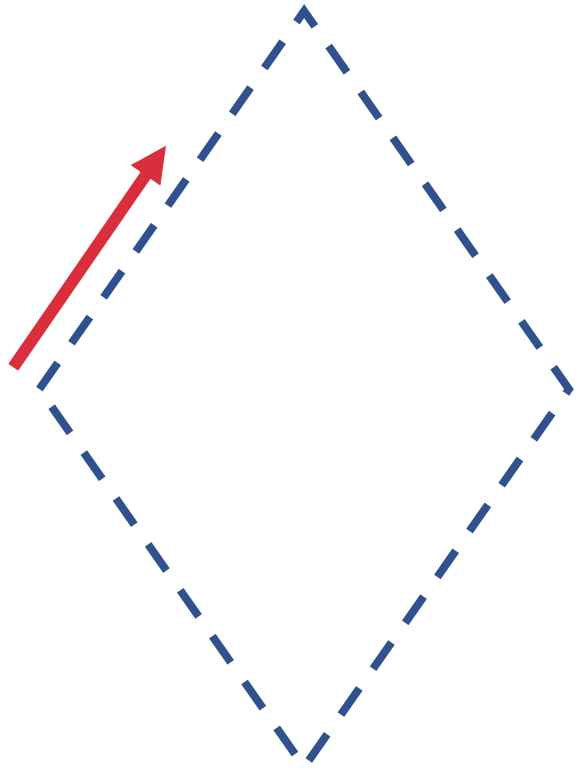

موقع المناهج البحرينية
almanahj.com/bh

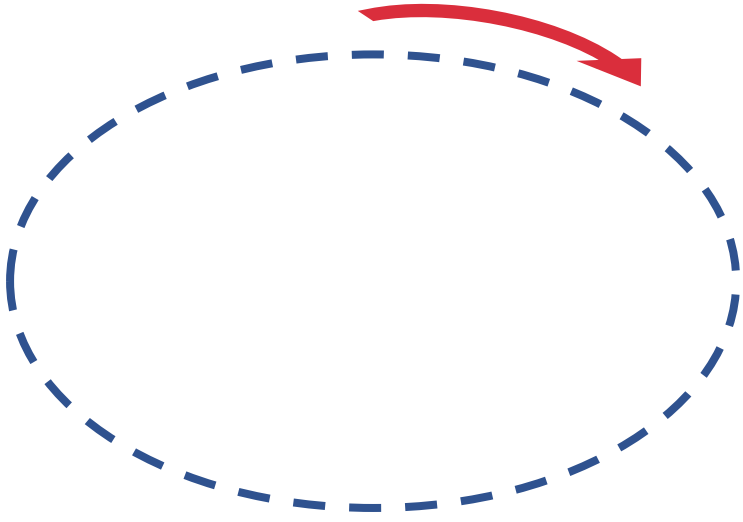

# تتبع الشكل..

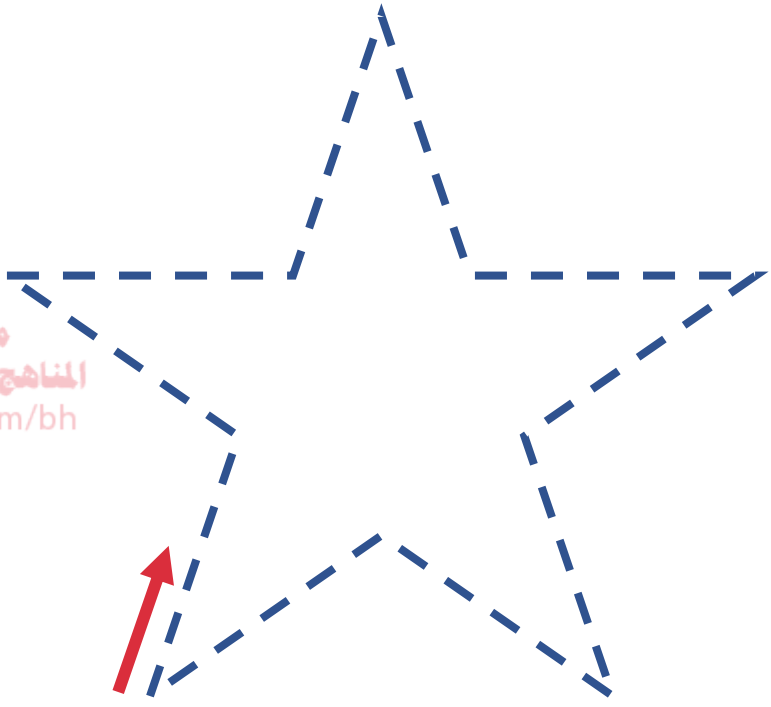

موقع المناهج البحرينية
almanahj.com/bh

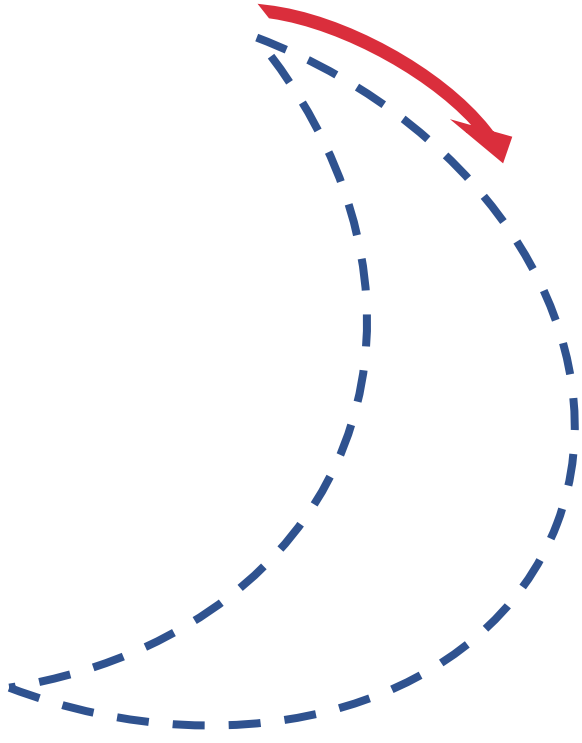

تمرين

# صل الشكل باللون المناسب..

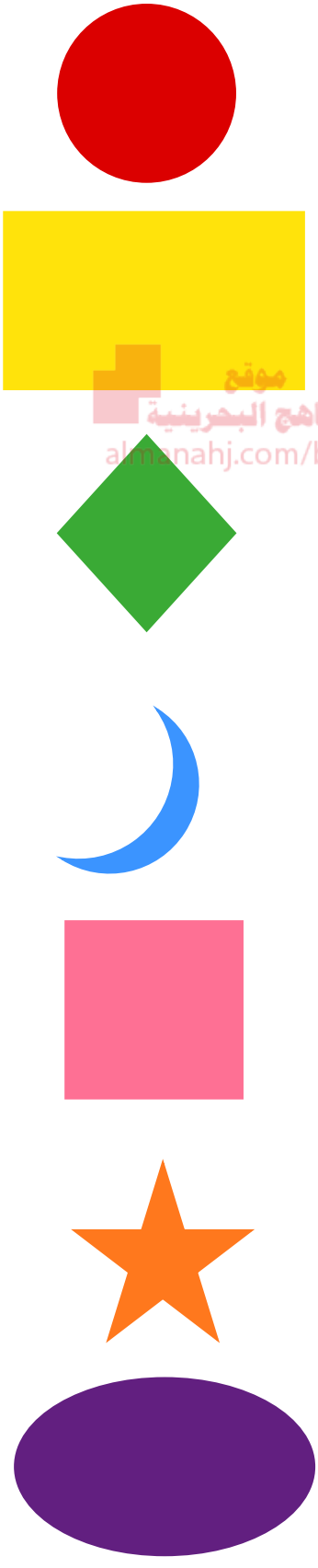

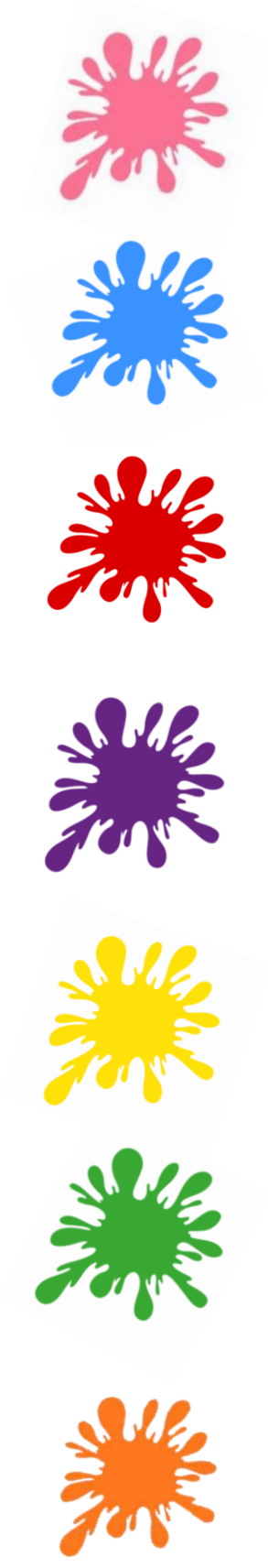

موقع المناهج البحرينية
almanahj.com/bh